سهى تتعلم

الأشكال

كراسة التمارين

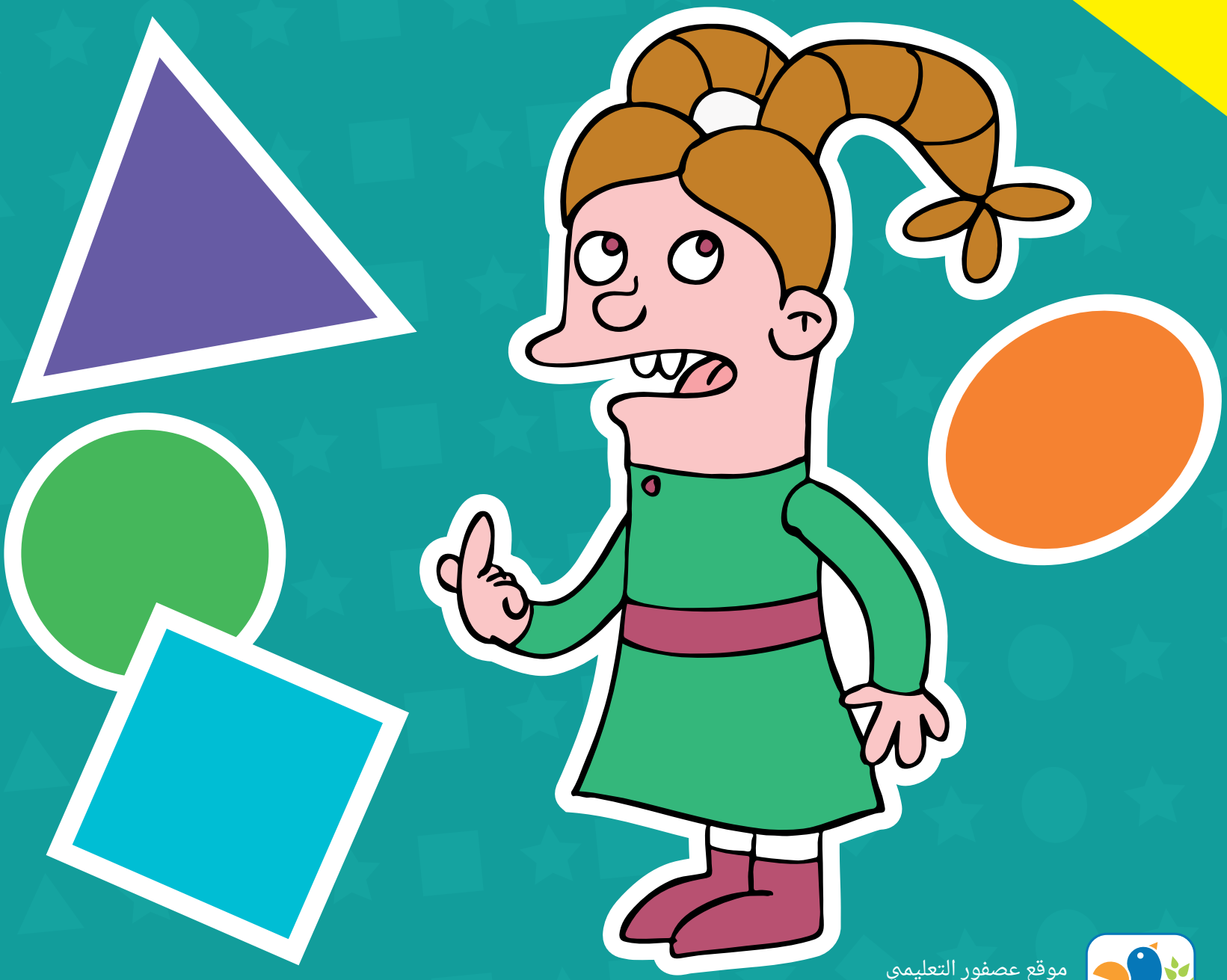

موقع عصفور التعليمي
www.osfor.org

سهى تتعلم

الأشكـــــــال

الموقع المنتدى صفحتنا على صفحتنا على

هذا المحتوى منشور تحت رخصة المشاع الإبداعي (Creative Commons Attribution-NonCommercial-NoDerivatives 4.0 International License (CC BY-NC-ND 4.0

حيث يمكنك نسخه ،عرضه،و توزيعه وفق الشروط الآتية:

- النسبة : ذكر صاحب العمل ورابط الرخصة المرفقة معه.
- غير تجاري : لا يمكنك استخدام هذه المادة لغرض تجاري.
- بدون اشتقاق: إذا ركبت ،عدلت أو بنيت على محتوى هذه المادة لا يمكنك إعادة توزيع العمل الناتج عن ذلك .

محتوى هذه المادة للاستعمال الشخصي و التعليمي فقط،إذا رغبت في استغلال هذا العمل أو جزء منه لغرض تجاري أو نشره في وسائط نشر تجارية يرجى الاتصال بنا على البريد الالكتروني : osforeduc@gmail.com

موقع عصفور التعليمي
www.osfor.org

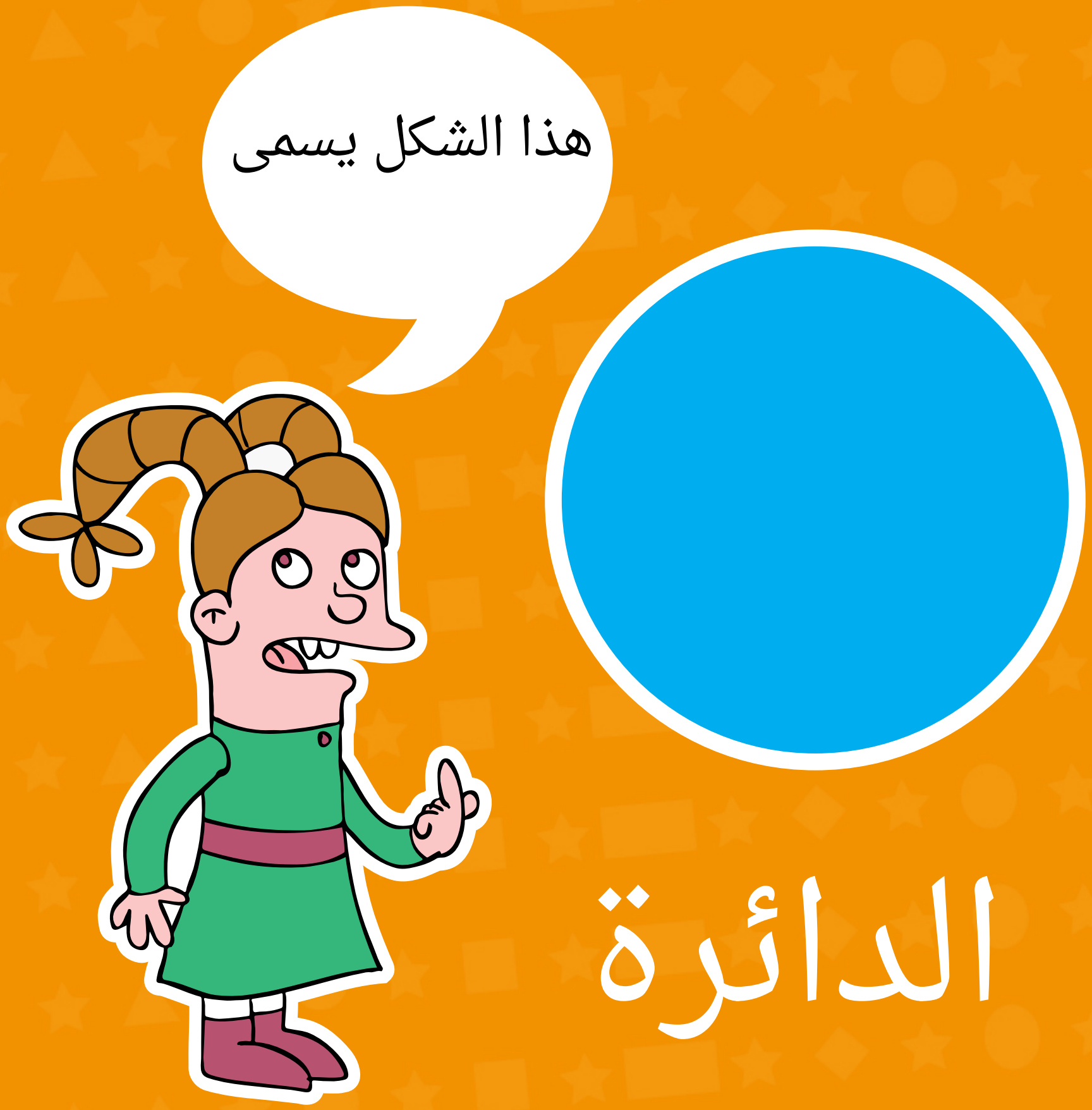
هذا الشكل يسمى
الدائرة

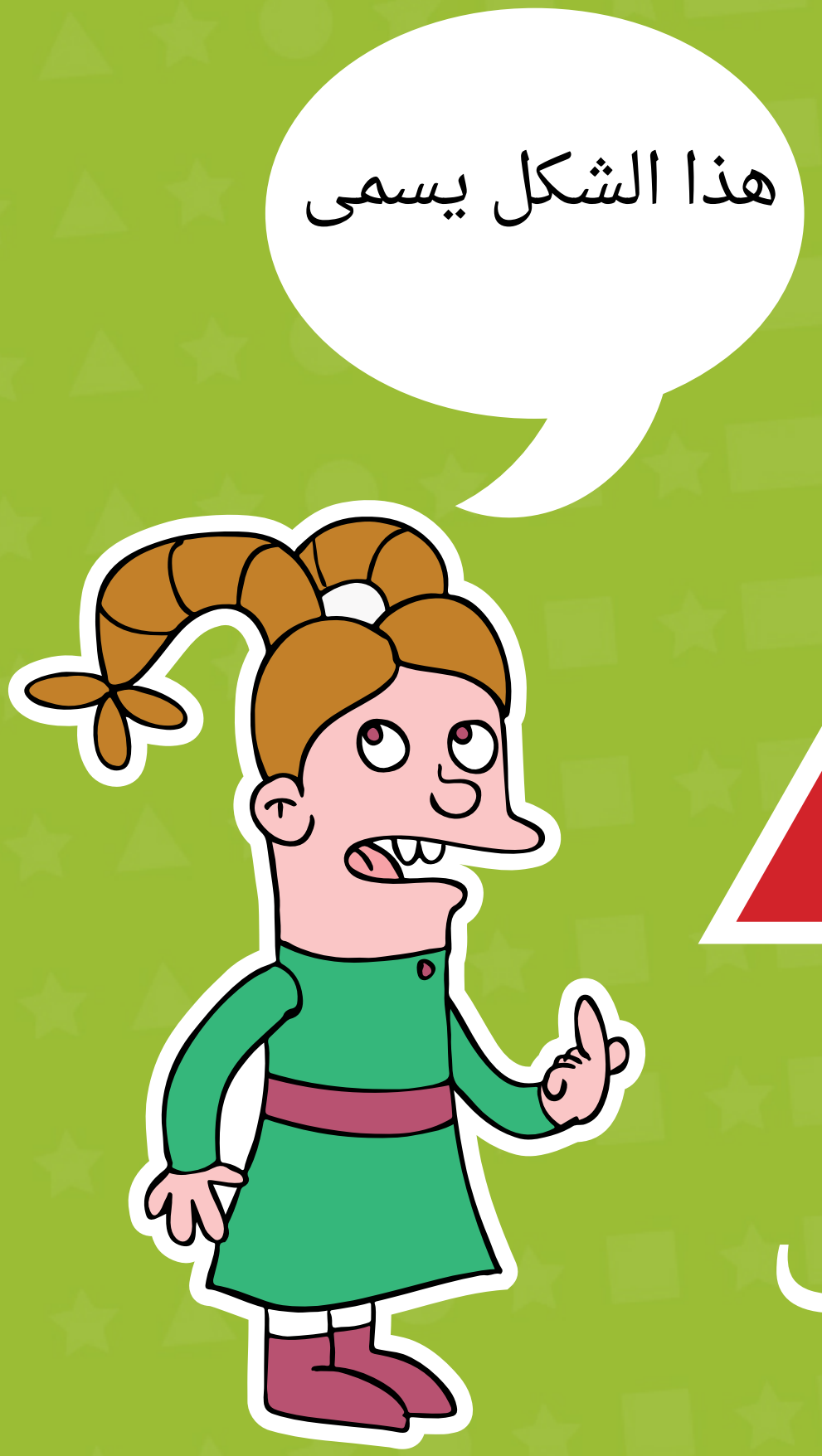

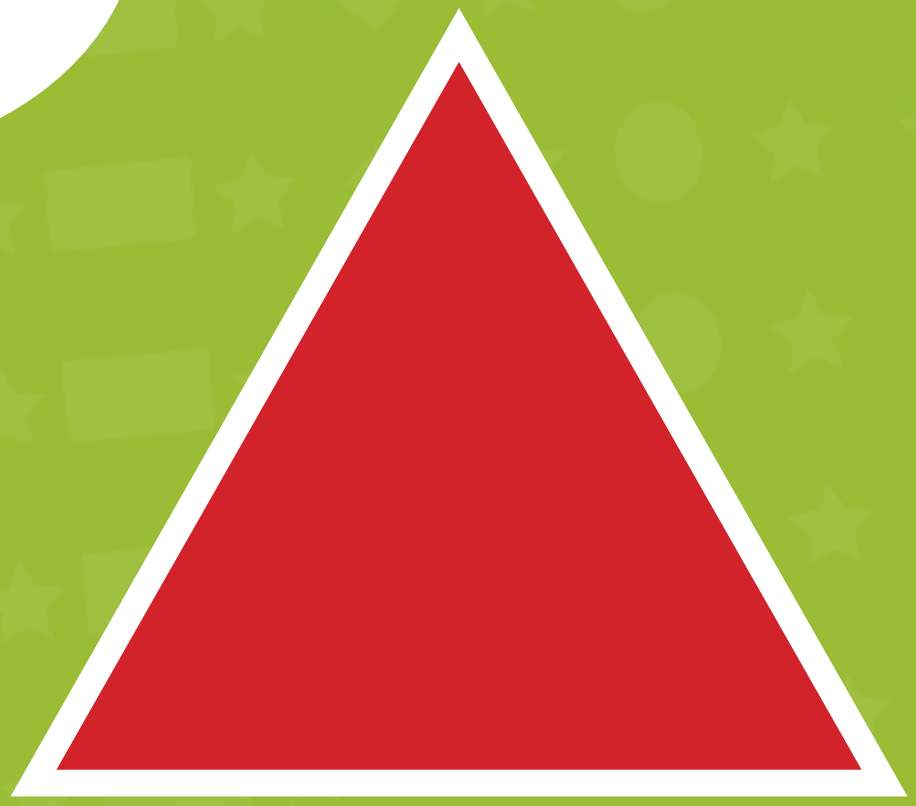

المثلث

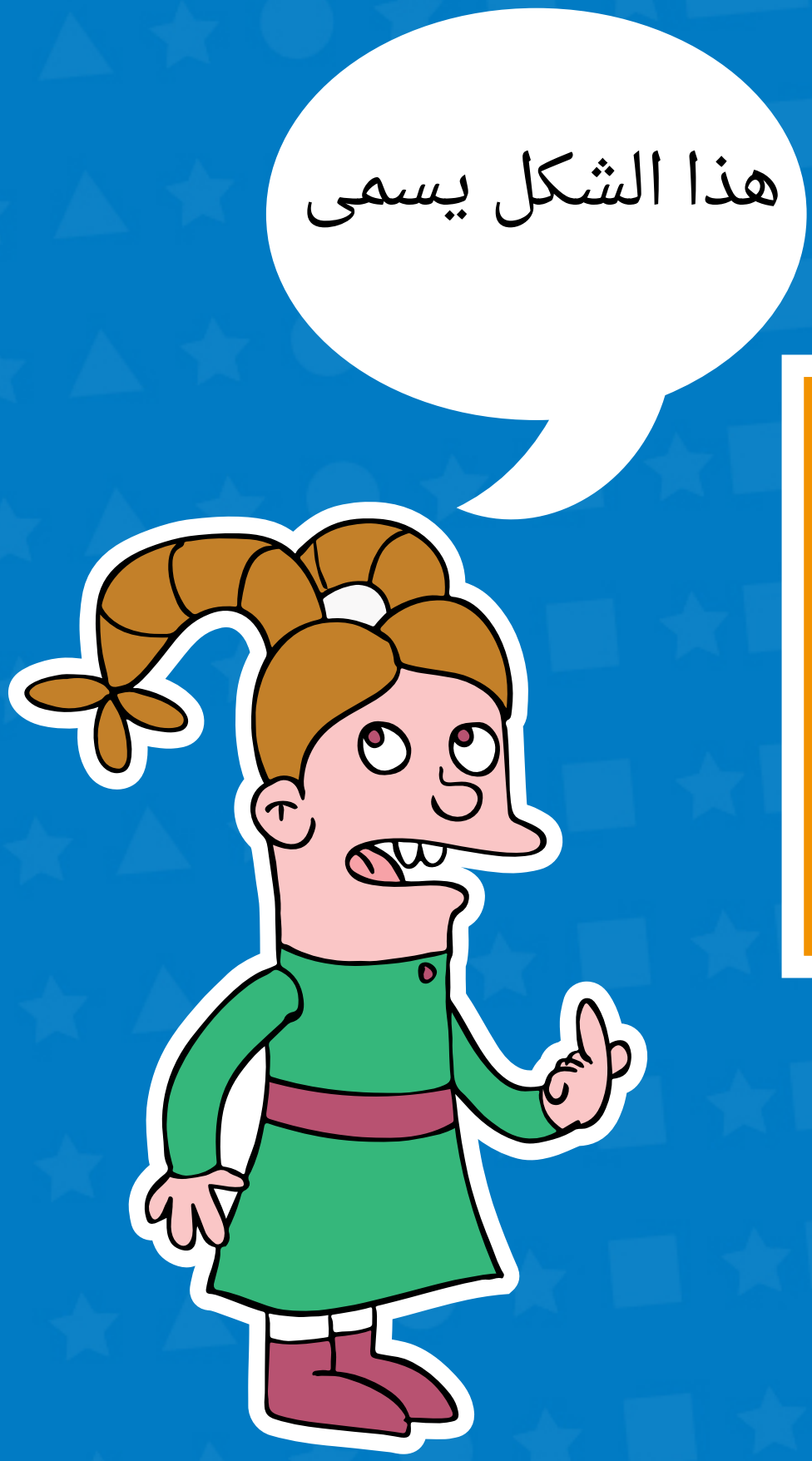

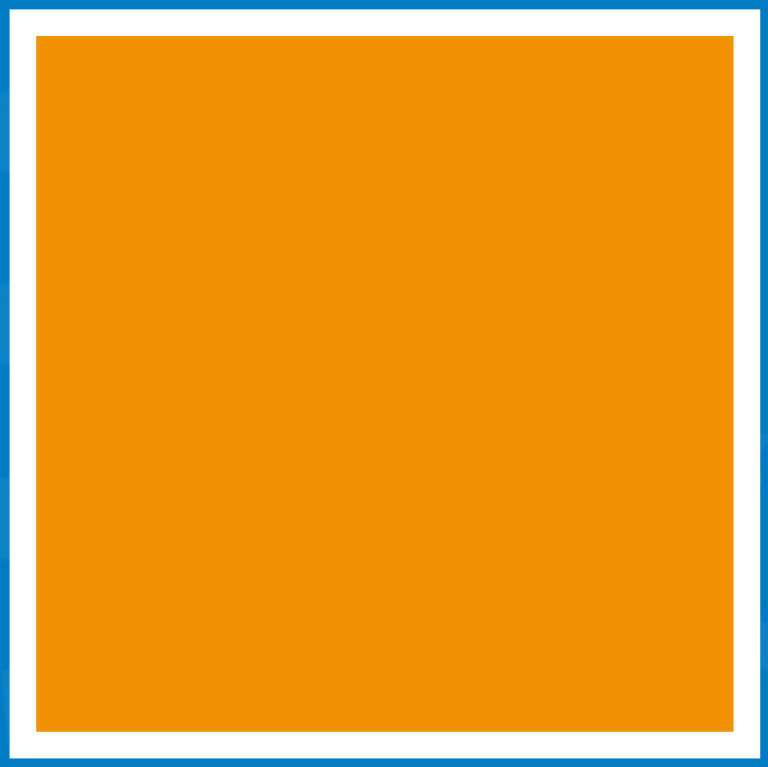

المربع

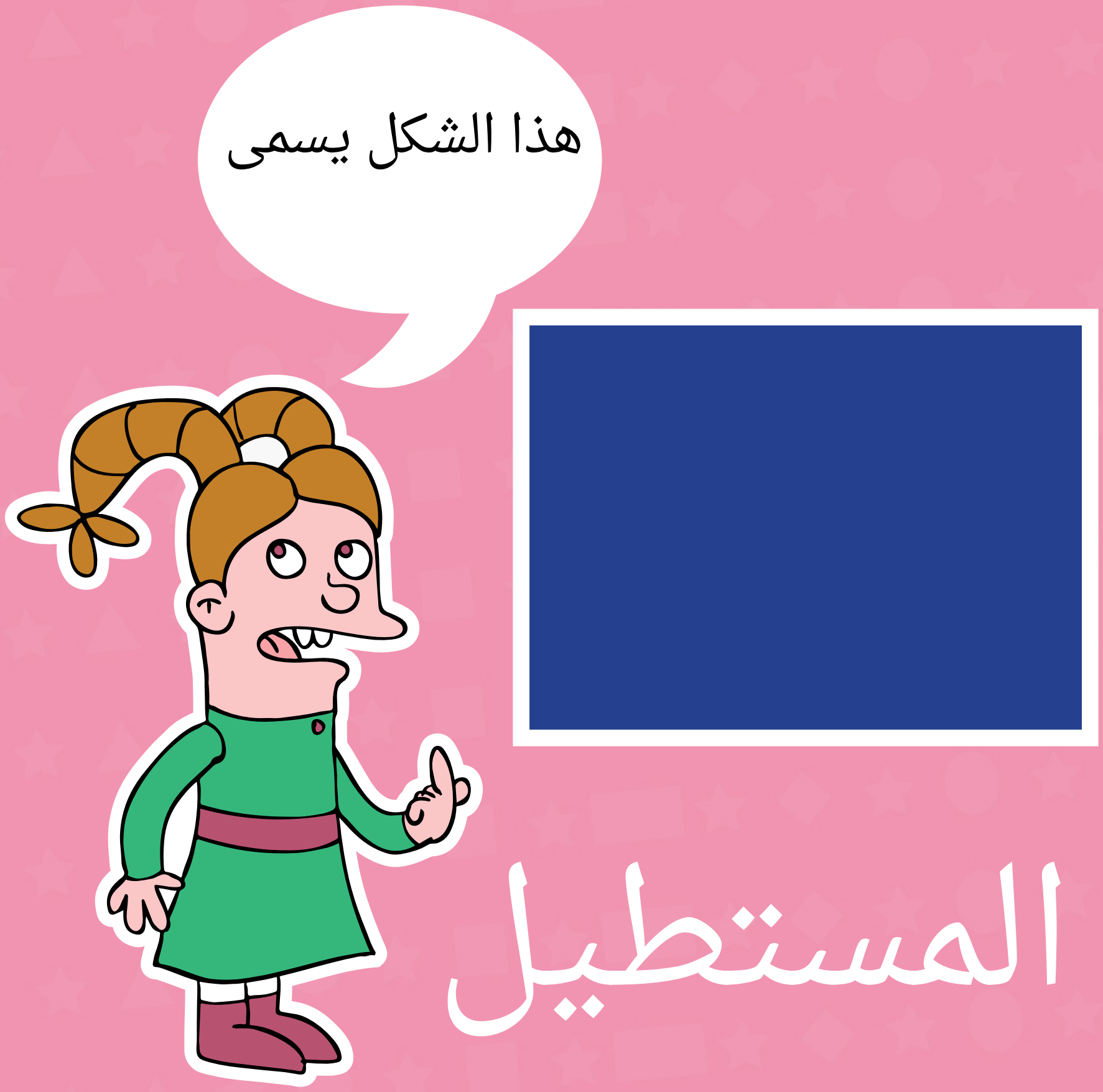
هذا الشكل يسمى
المستطيل

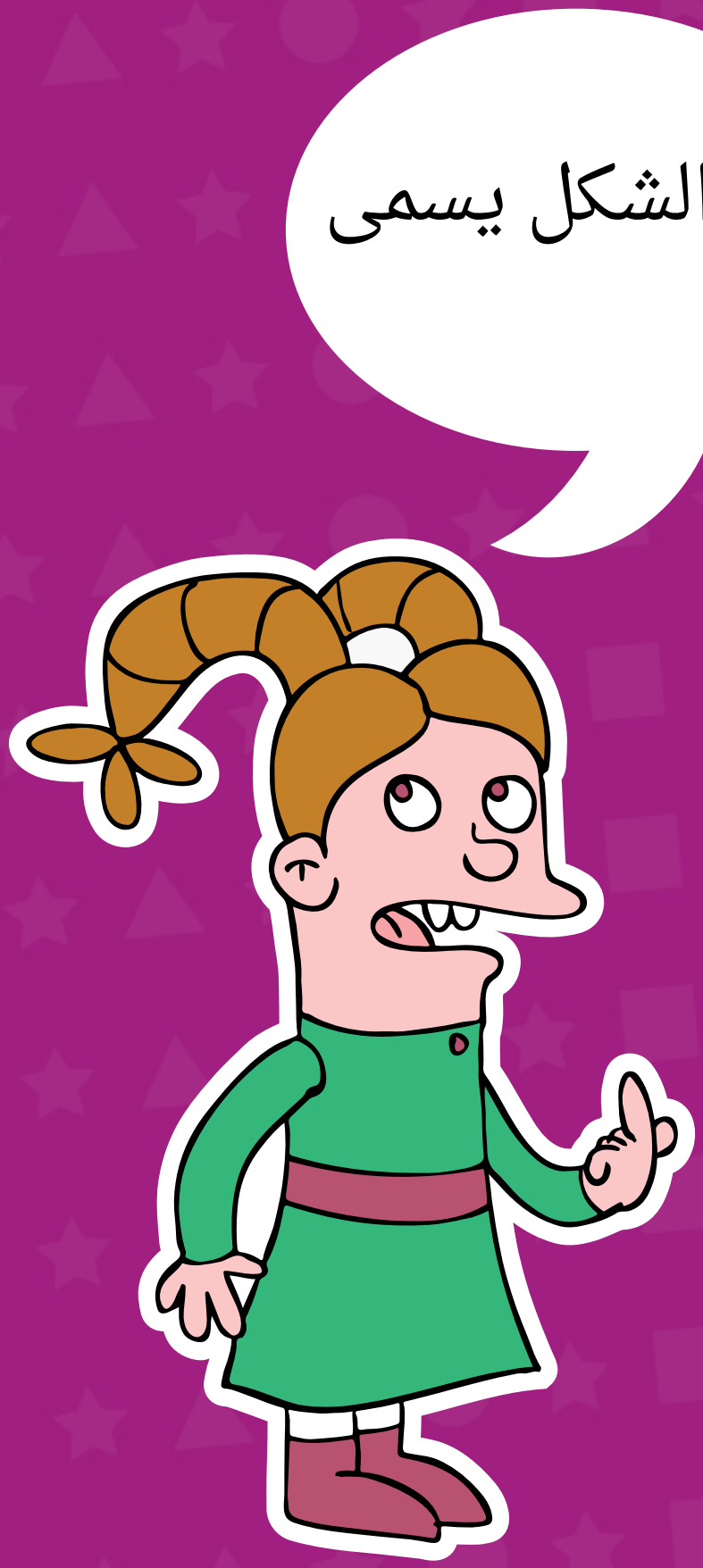

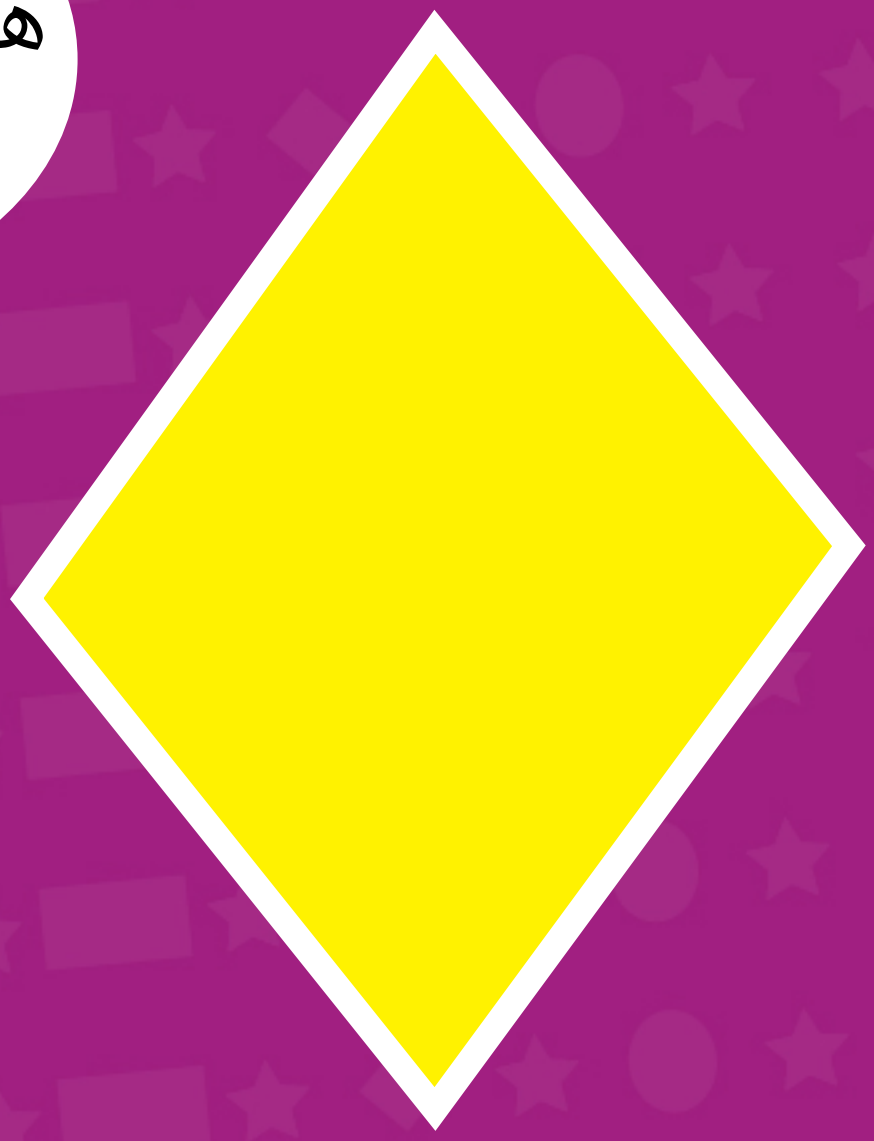

المعين

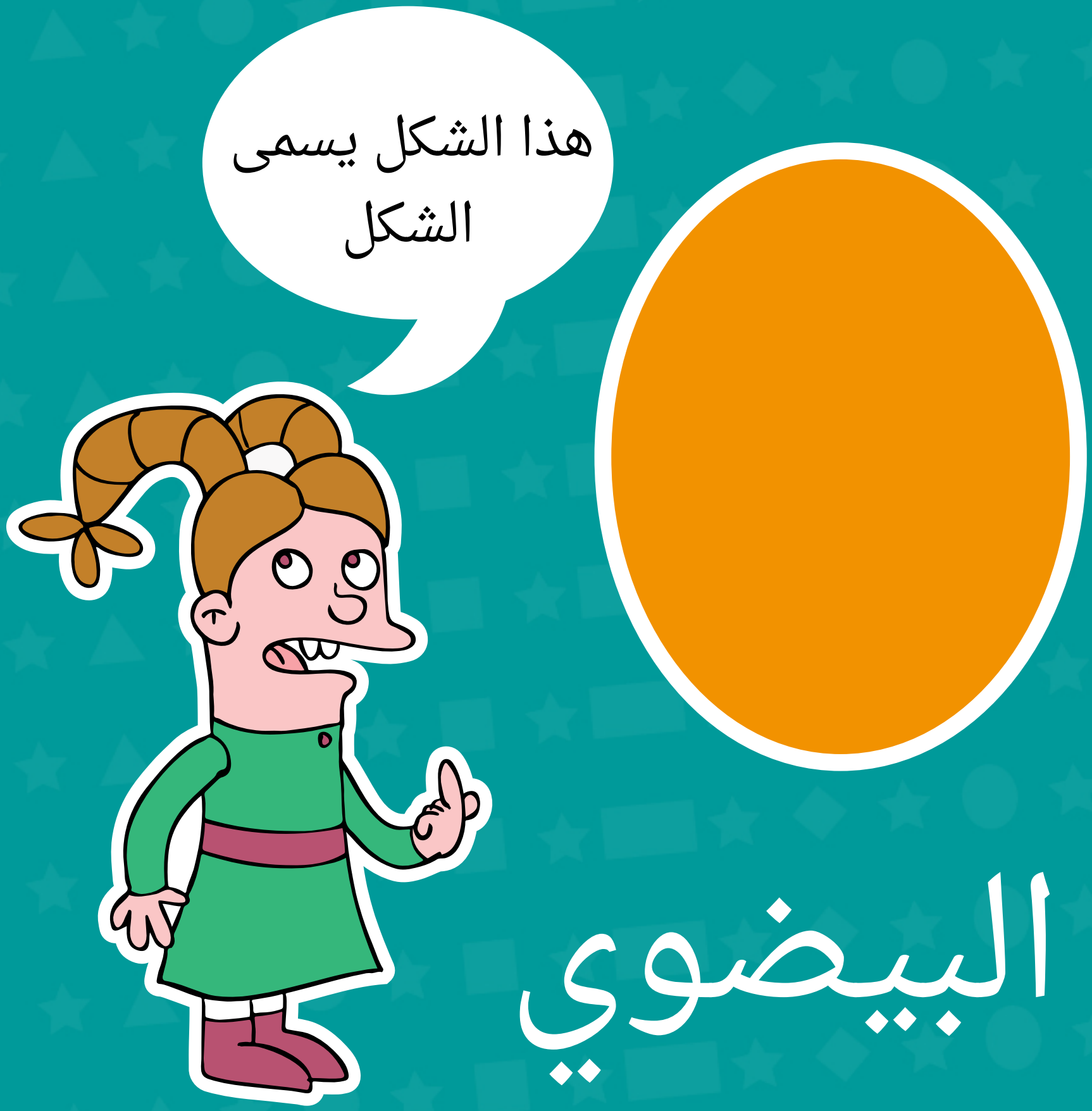
هذا الشكل يسمى
الشكل
البيضوي

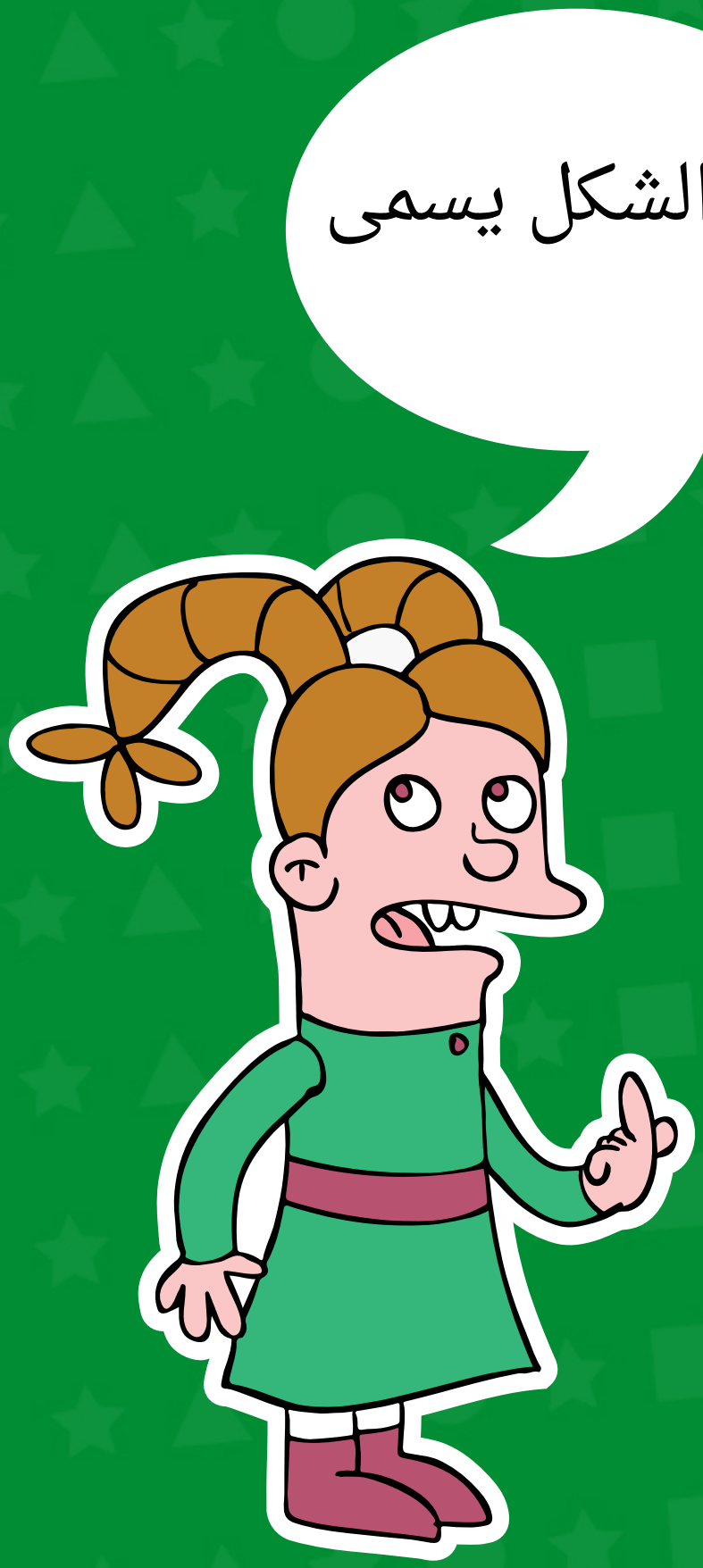

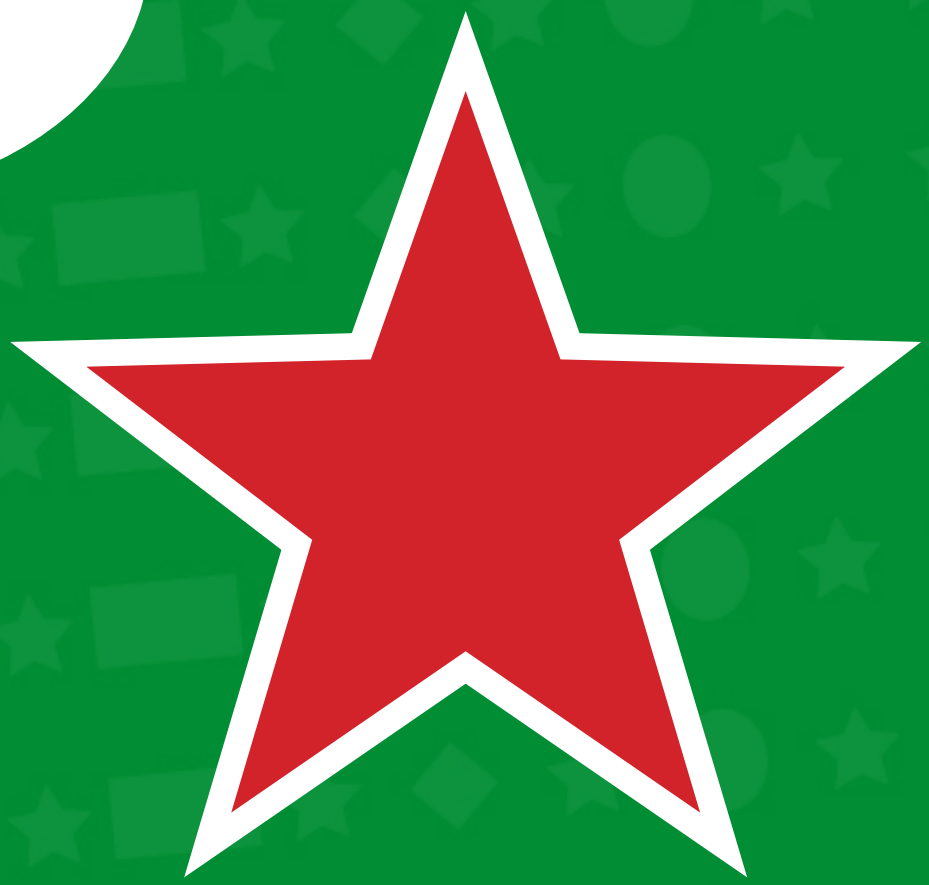

النجمة

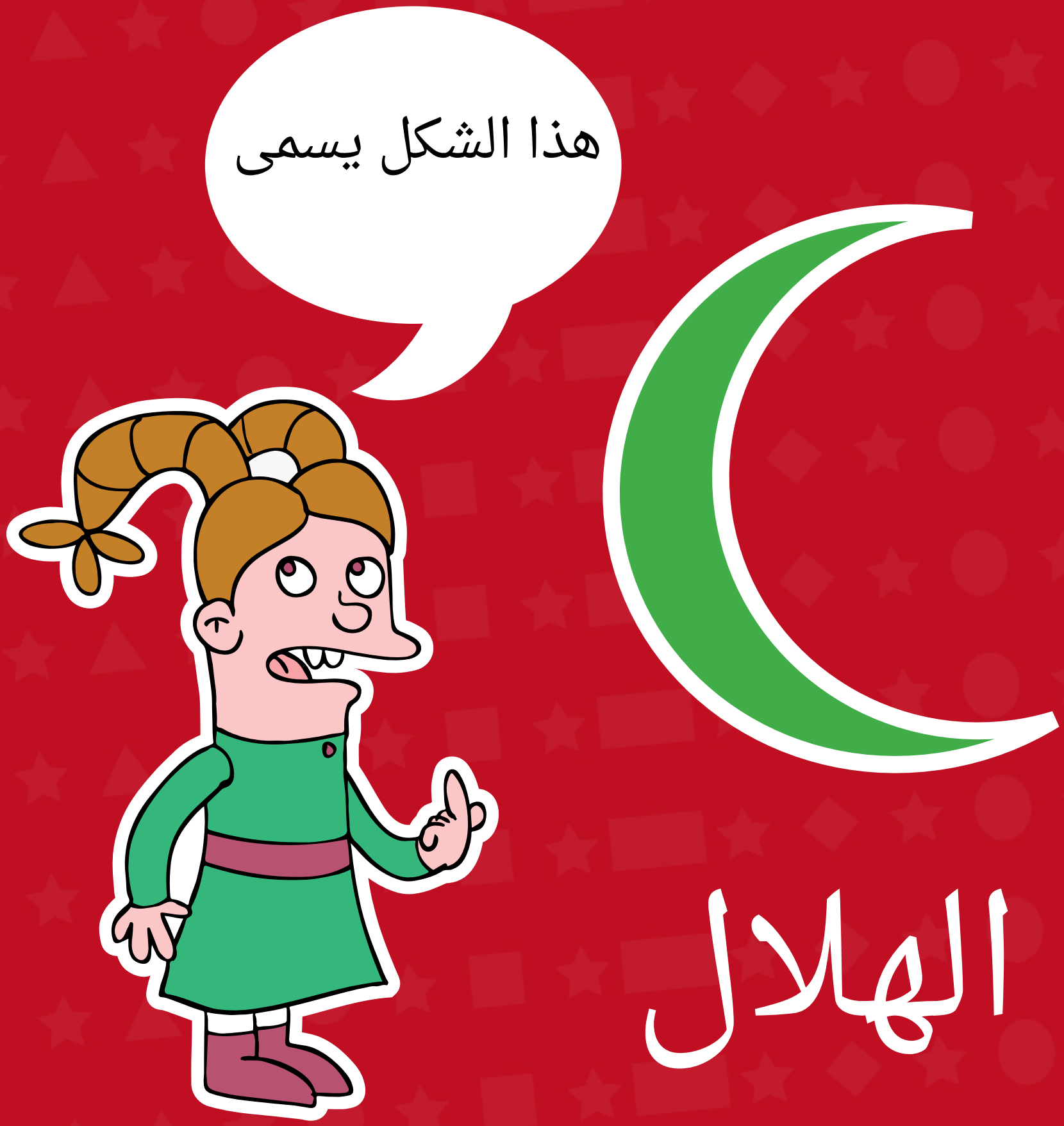
هذا الشكل يسمى
الهلال

أكتب اسم الشكل المناسب

مستطيل مستطيل مستطيل مستطيل

هلال هلال هلال هلال

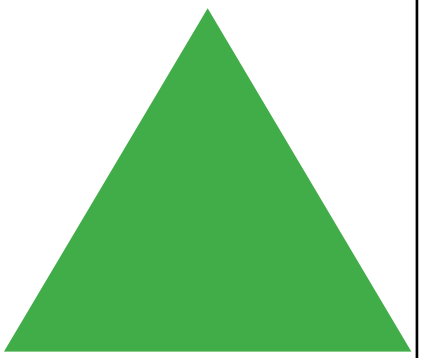

مثلث مثلث مثلث مثلث

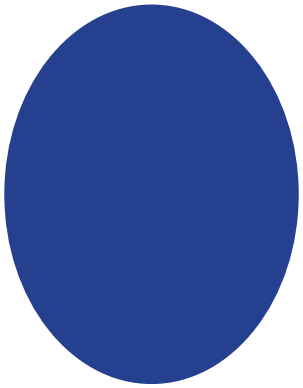

بيضوي بيضوي بيضوي بيضوي

© موقع عصفور التعليمي www.osfor.org

الاسم و اللقب: .....

التـــاريـــــخ: .....

تقييم المعلم أو الولي

أكتب اسم الشكل المناسب

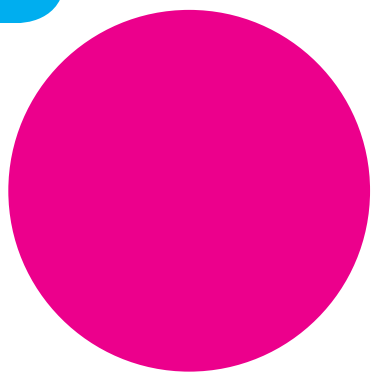

دائرة دائرة دائرة دائرة

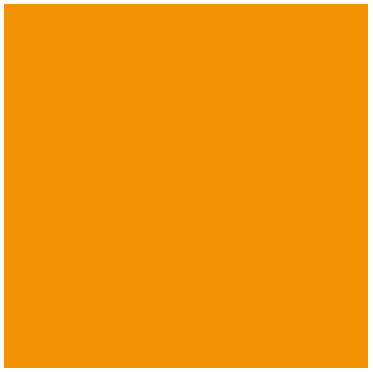

مربع مربع مربع مربع

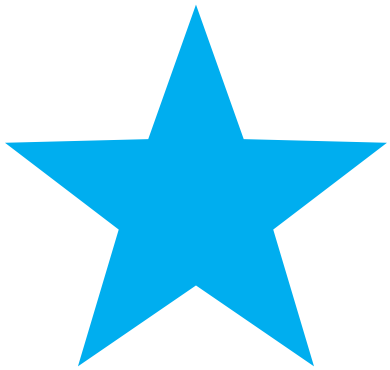

نجمة نجمة نجمة نجمة

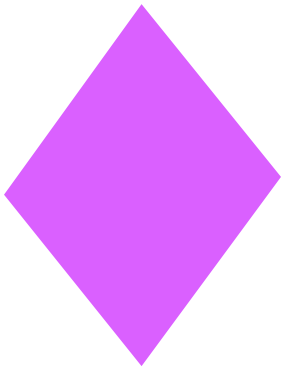

معين معين معين معين

© موقع عصفور التعليمي www.osfor.org

الاسم و اللقب: .....

التـــاريـــــخ: .....

تقييم المعلم أو الولي

إربط بسهم بين كل شكلين متشابهين

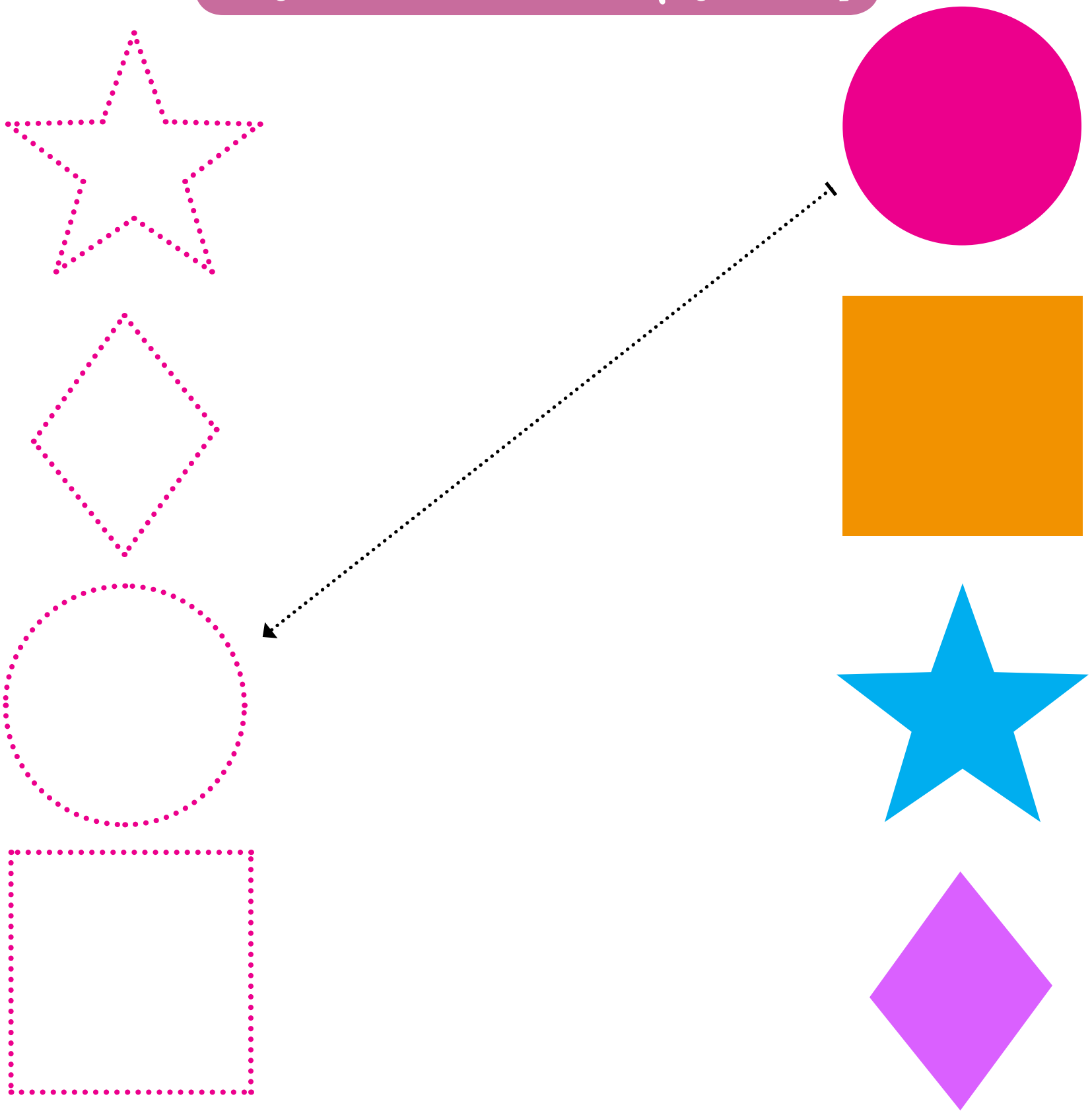

© موقع عصفور التعليمي www.osfor.org

الاسم و اللقب: .....

التـــاريـــــخ: .....

تقييم المعلم أو الولي

إربط بسهم بين كل شكلين متشابهين

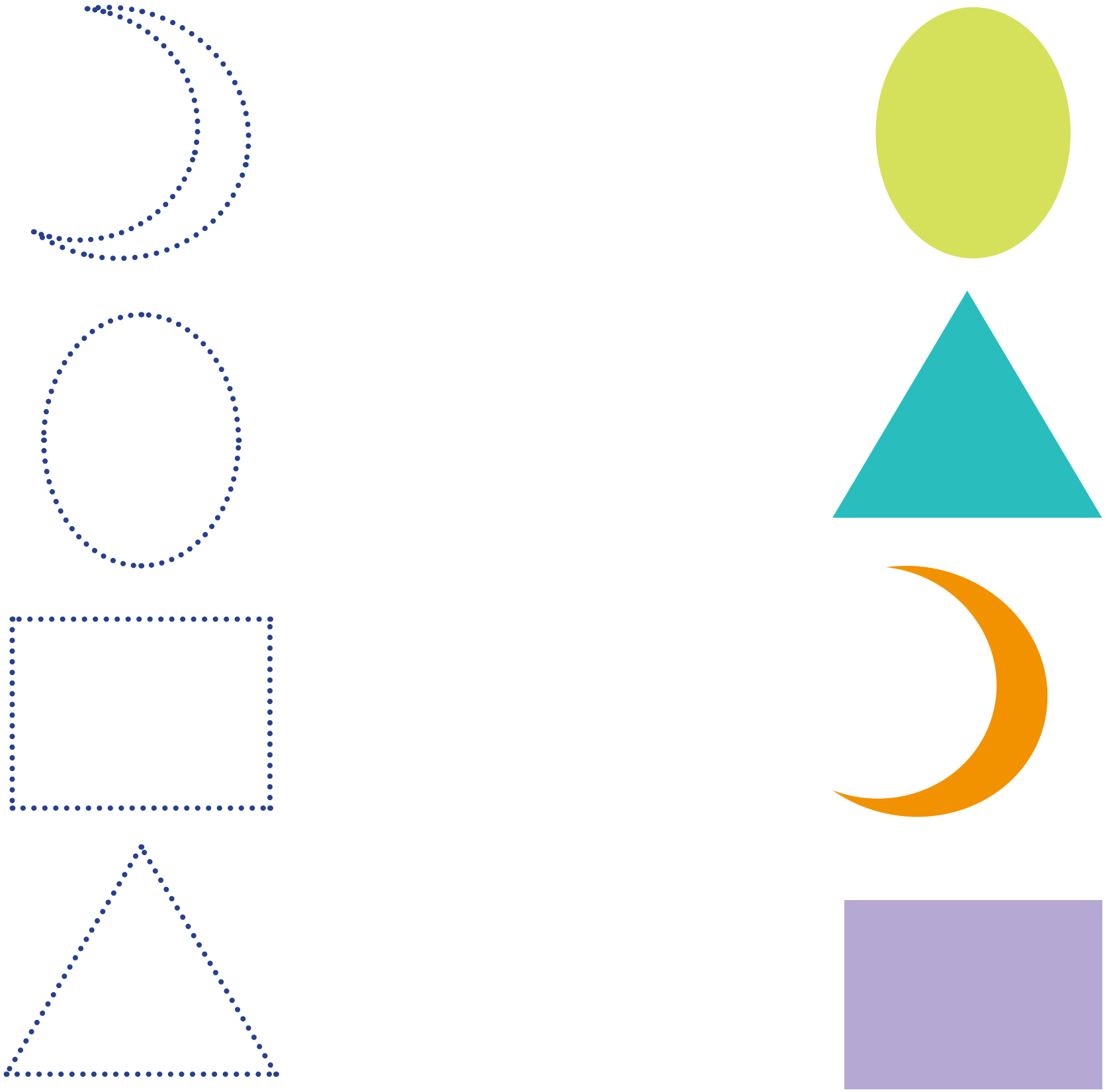

© موقع عصفور التعليمي www.osfor.org

الاسم و اللقب: .....

التـــاريـــــخ: .....

تقييم المعلم أو الولي

لاحظ و ارسم الشكل الناقص

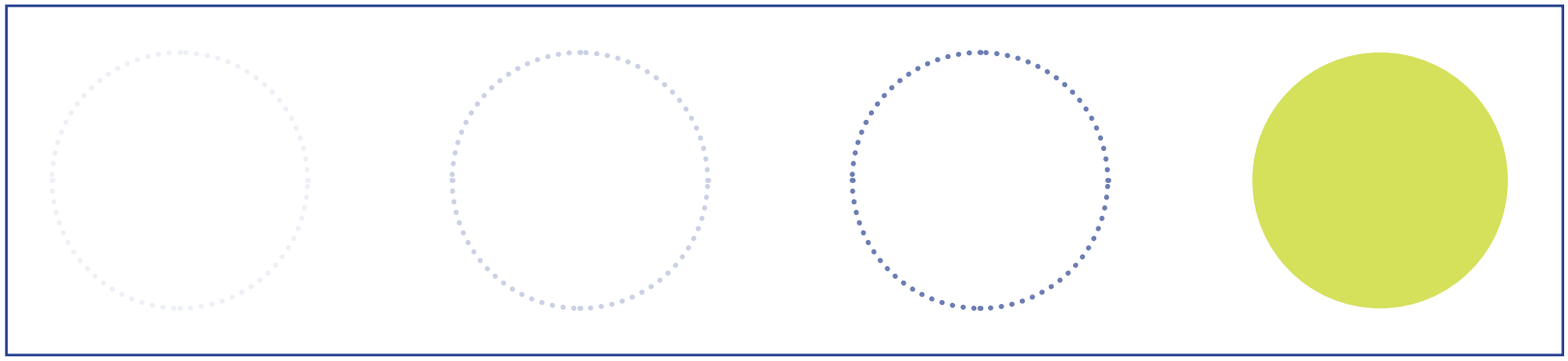

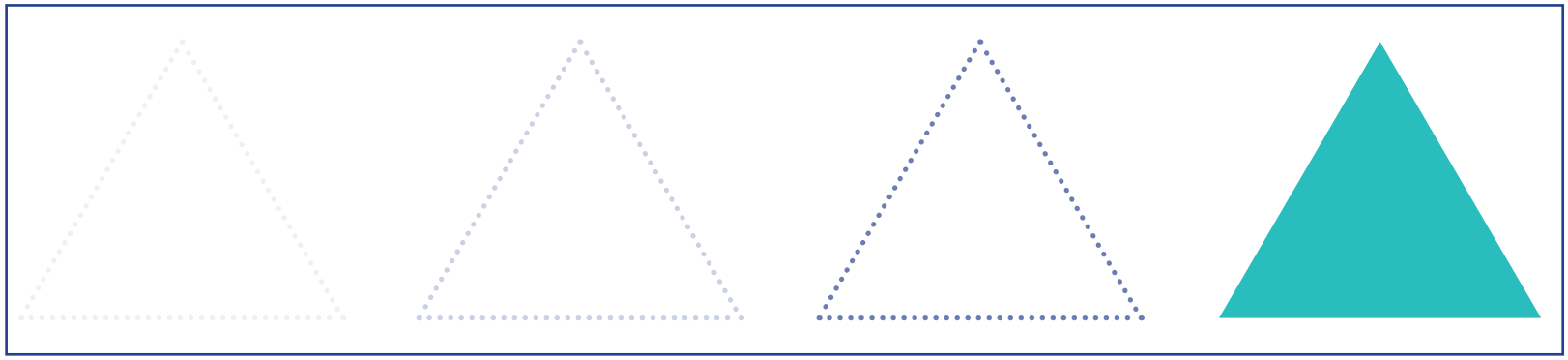

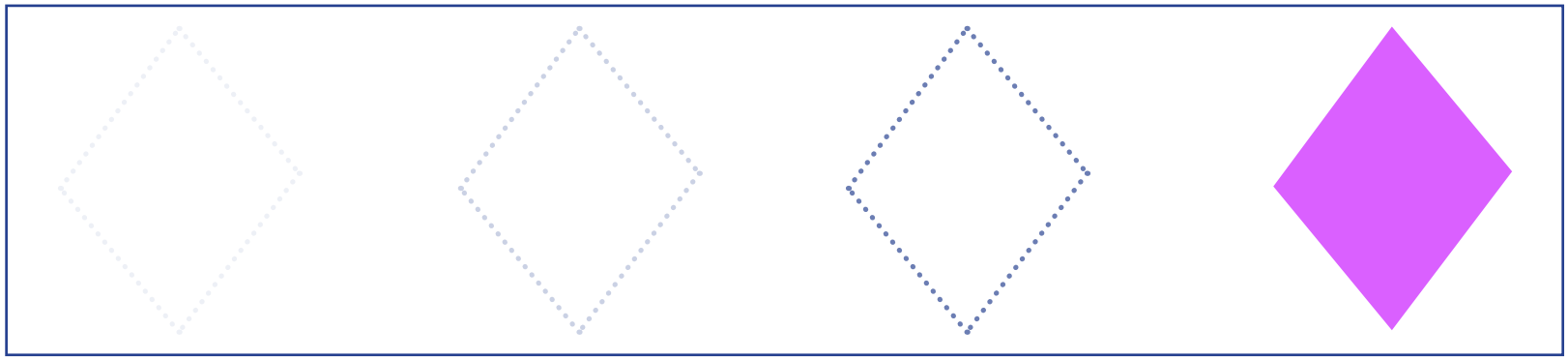

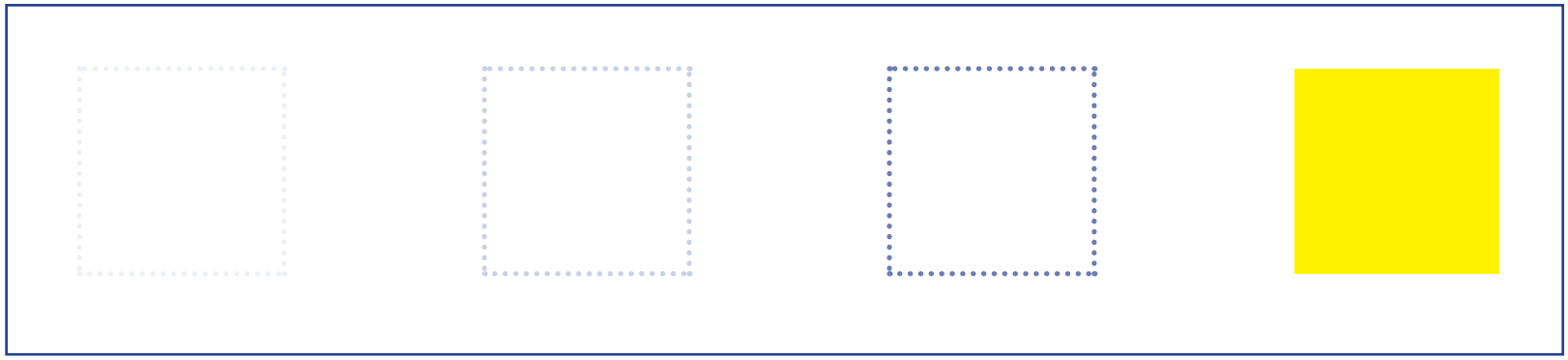

© موقع عصفور التعليمي www.osfor.org

الاسم و اللقب: .....

التـــاريـــــخ: .....

تقييم المعلم أو الولي

لاحظ و ارسم الشكل الناقص

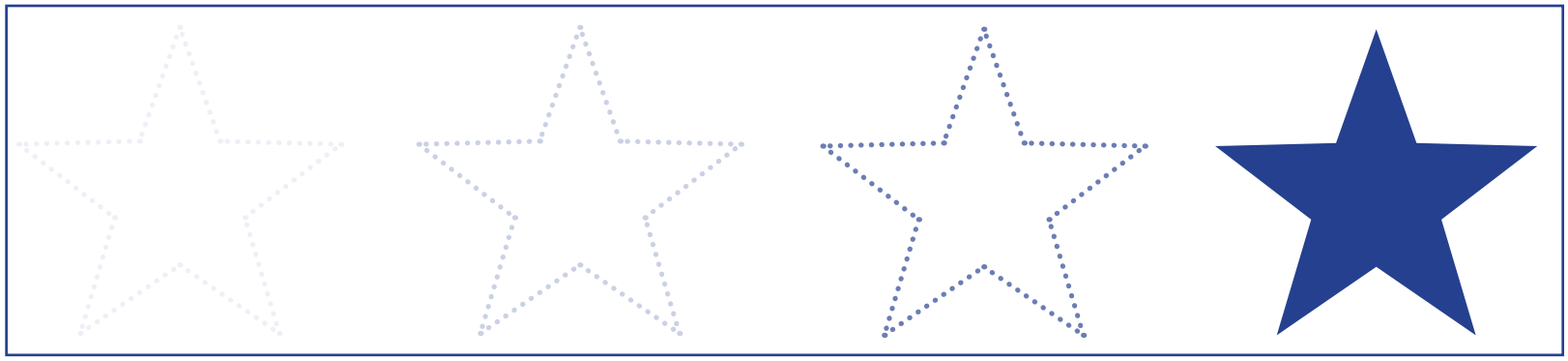

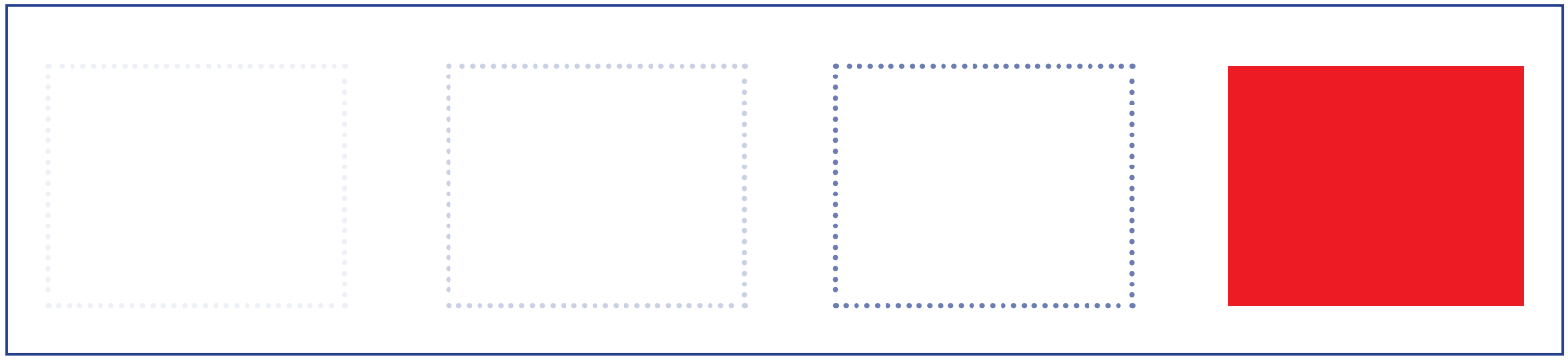

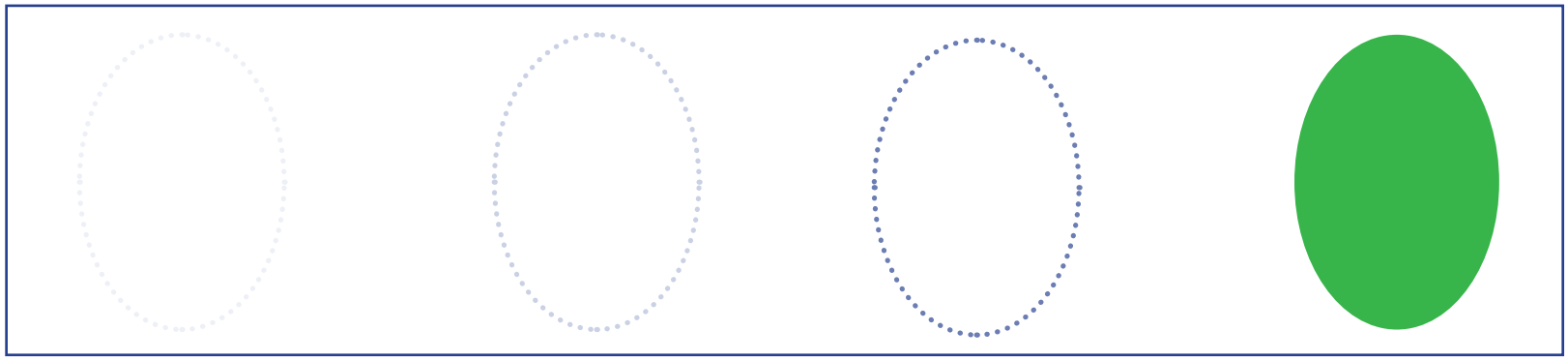

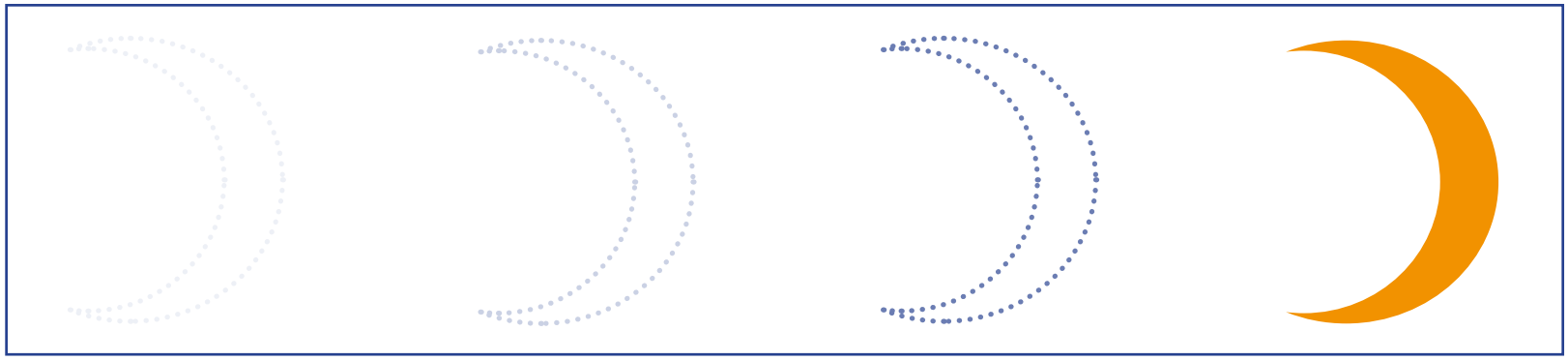

موقع عصفور التعليمي © www.osfor.org

الاسم و اللقب: .....

التـــاريـــــخ: .....

تقييم المعلم أو الولي

سهى تتعلم

الأشكال

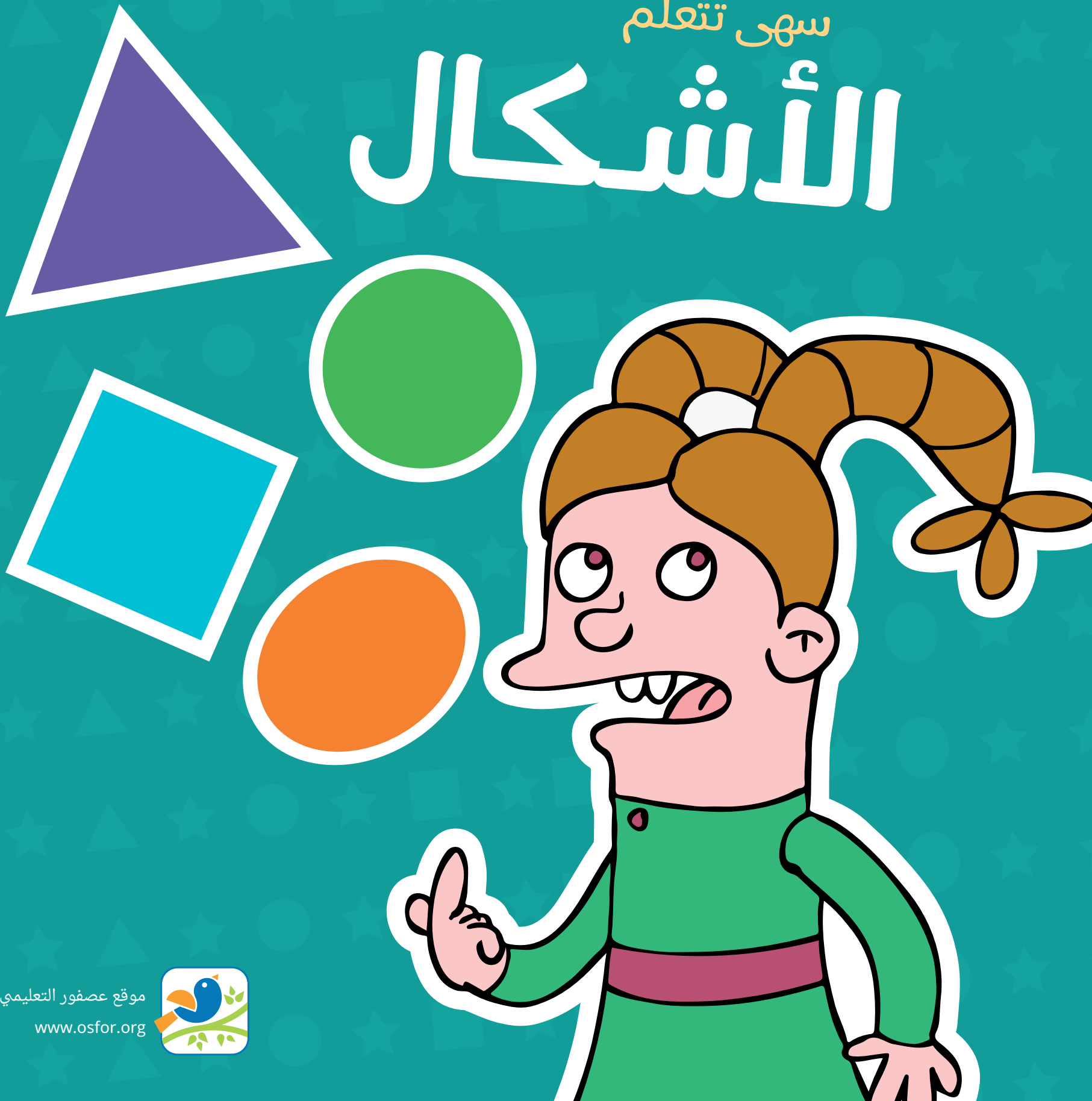

موقع عصفور التعليمي
www.osfor.org